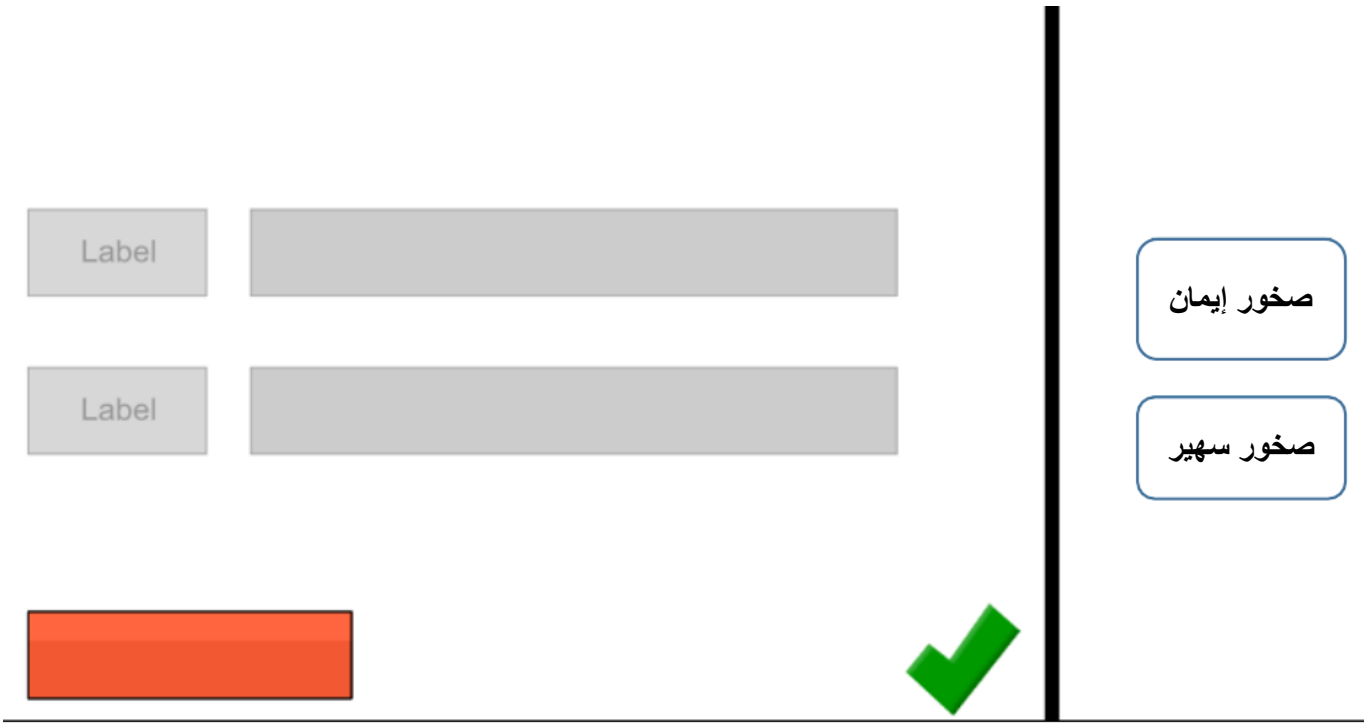

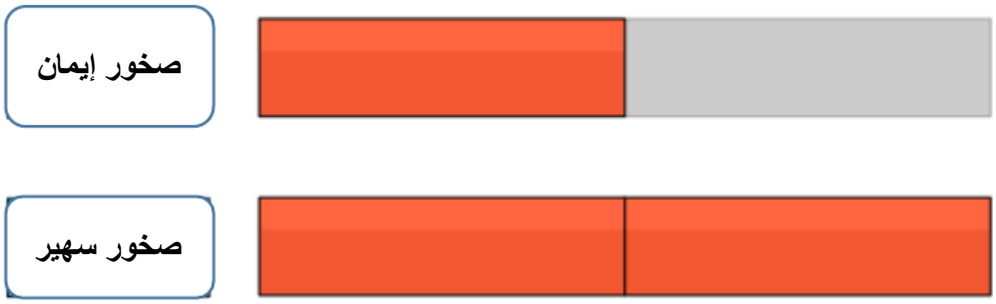

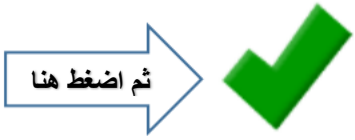

المسألة الثالثة عشر: (مقارنة المجموع)

لدى إيمان 4 صخور في مجموعتها ، وهو يمثل نصف ما لدى سهير . فكم عدد الصخور التي لديهما معًا؟

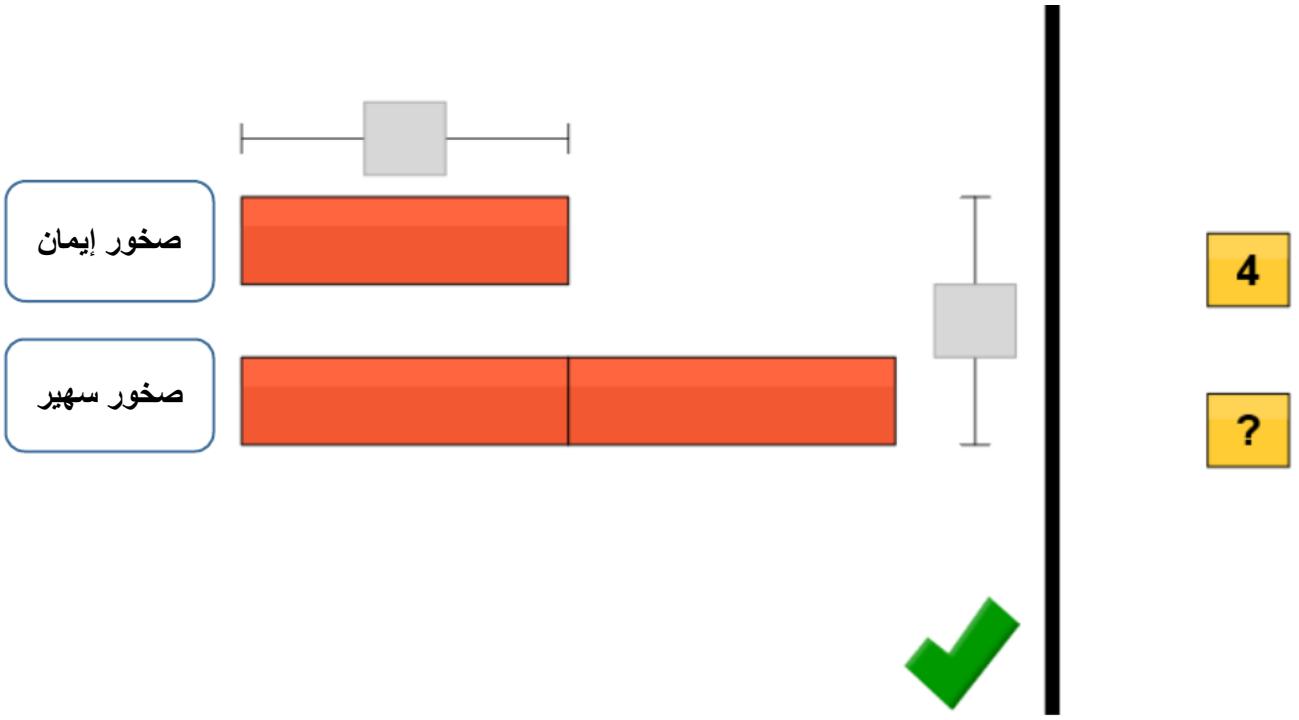

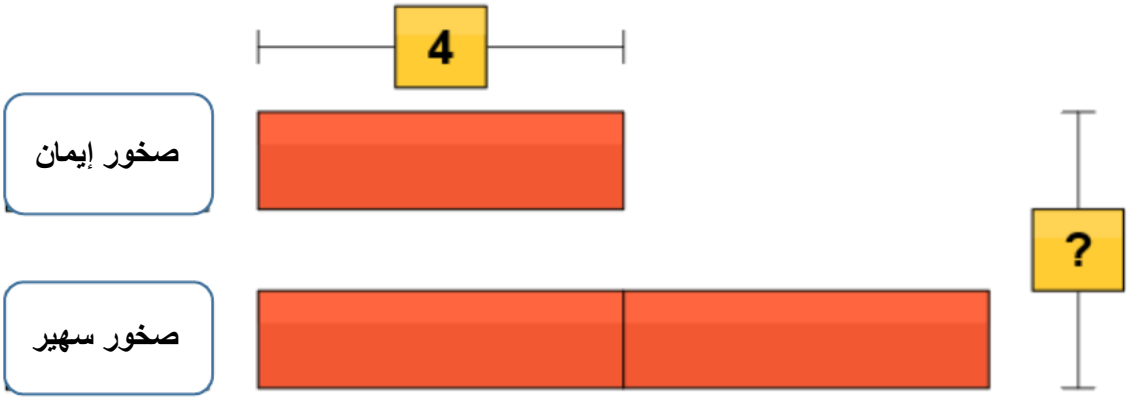

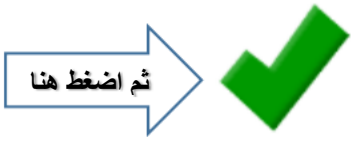

ستظهر الأرقام، وسنضعها في المكان المناسب (حسب معطيات المسألة):

وبعد ظهور نافذة الأرقام، نكتب الإجابة في المكان المخصص، ثم نضغط علامة ( )، وإن كانت صحيحة فسيظهر التعزيز:

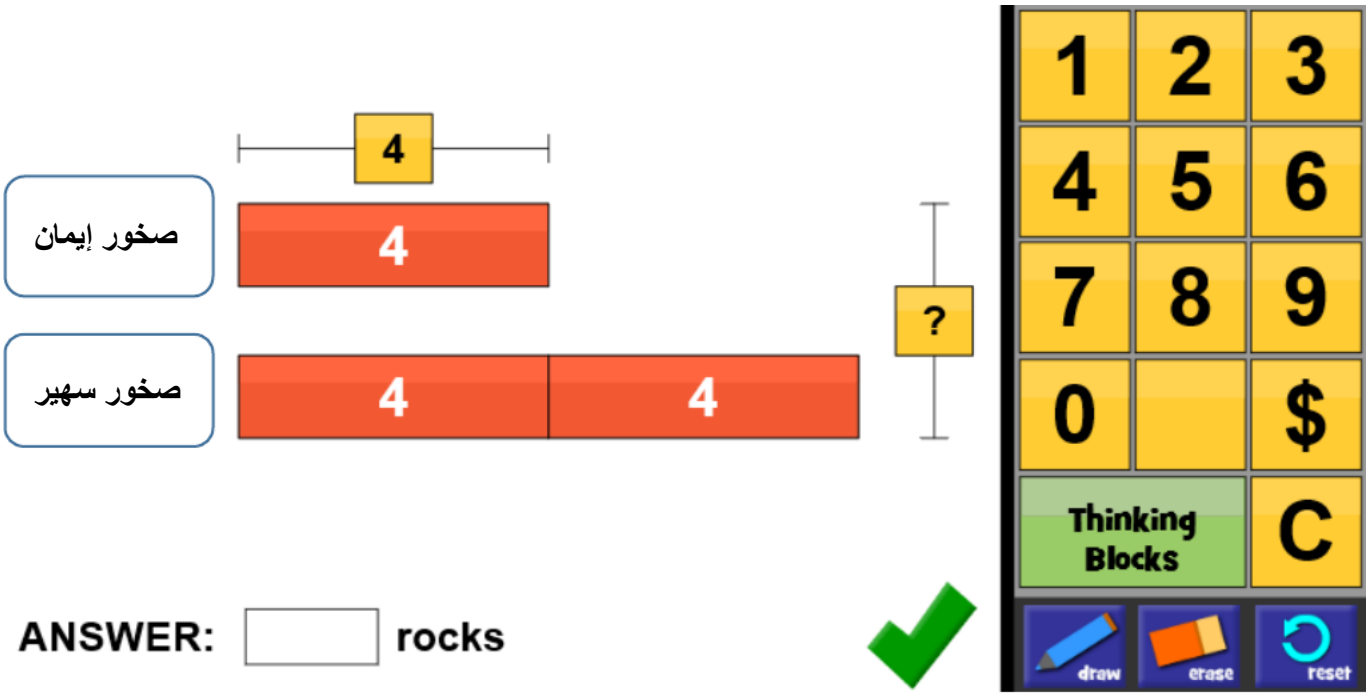

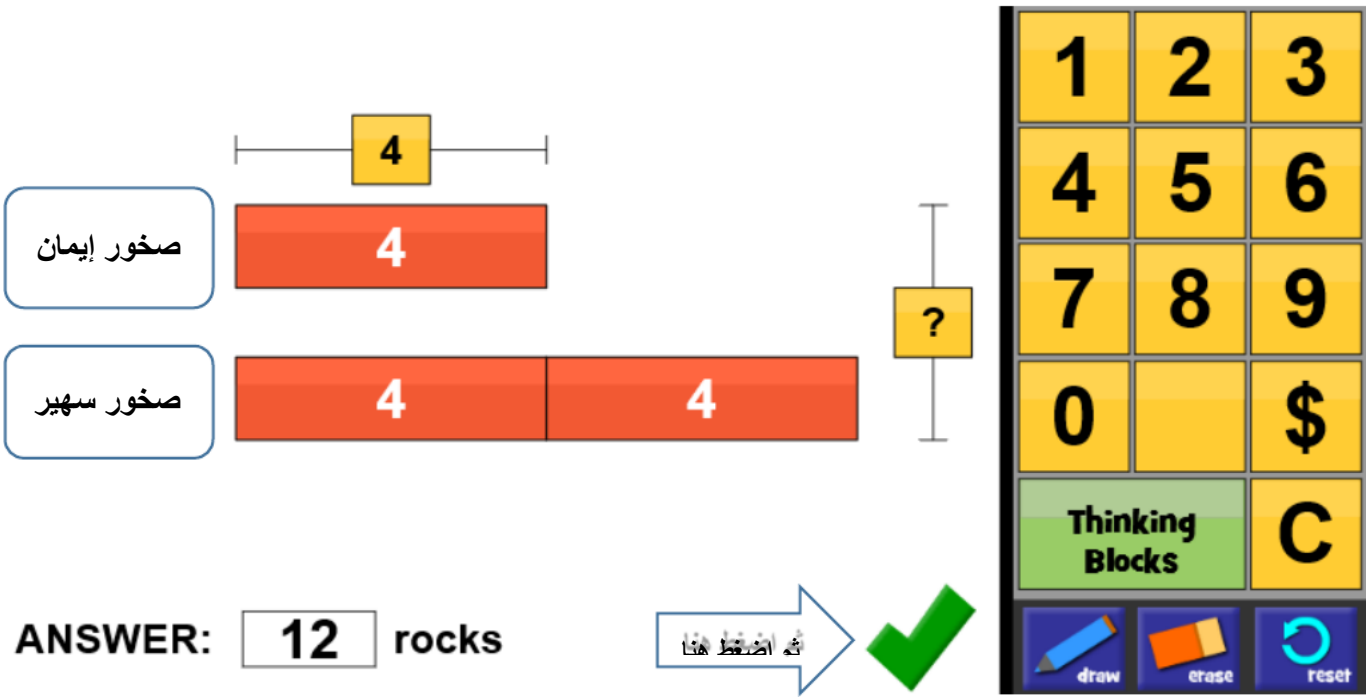

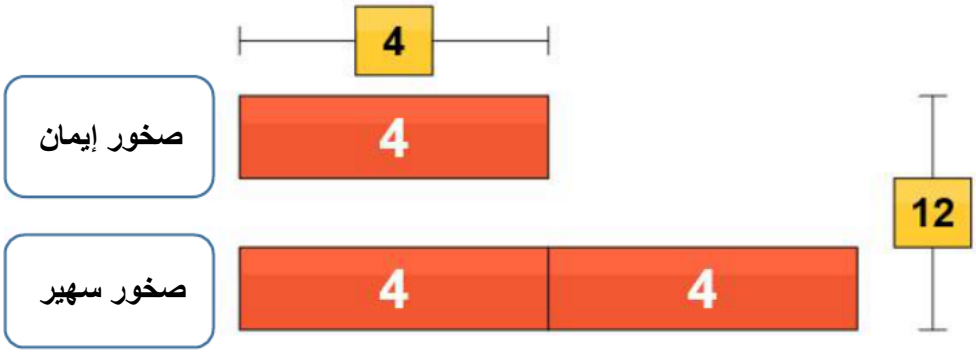

ANSWER: 12 rocks

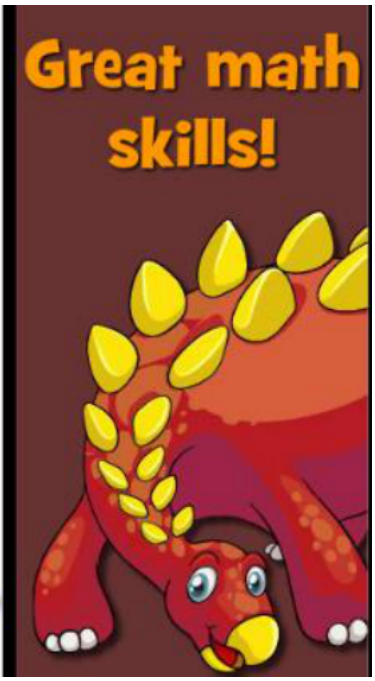