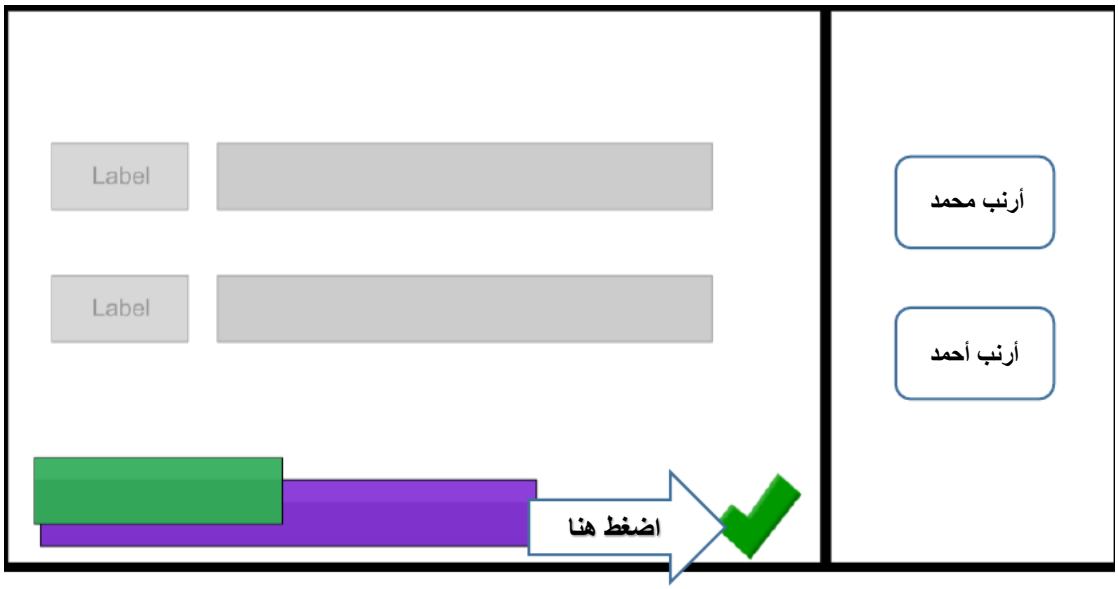

المسألة العاشرة :

وزن أرنب أحمد يزيد على وزن أرنب محمد ب 26 كيلوجرام، إذا كان وزن أرنب أحمد 37 كيلوجراماً، فما وزن أرنب محمد؟

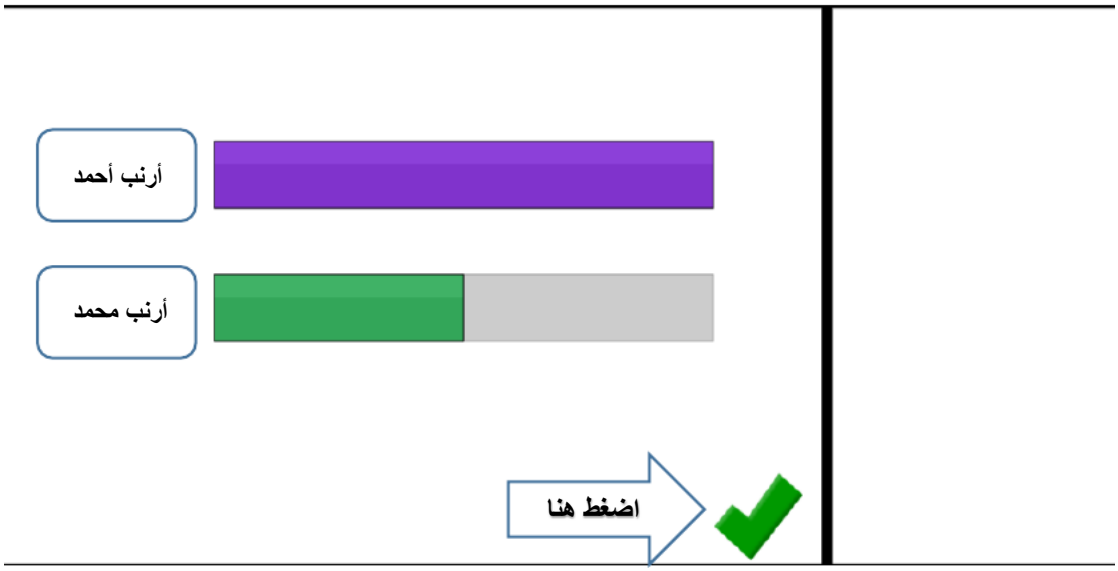

نضع كل أيقونة في المكان المناسب ونقوم ببناء النموذج:

نضع القيم المعطاة:

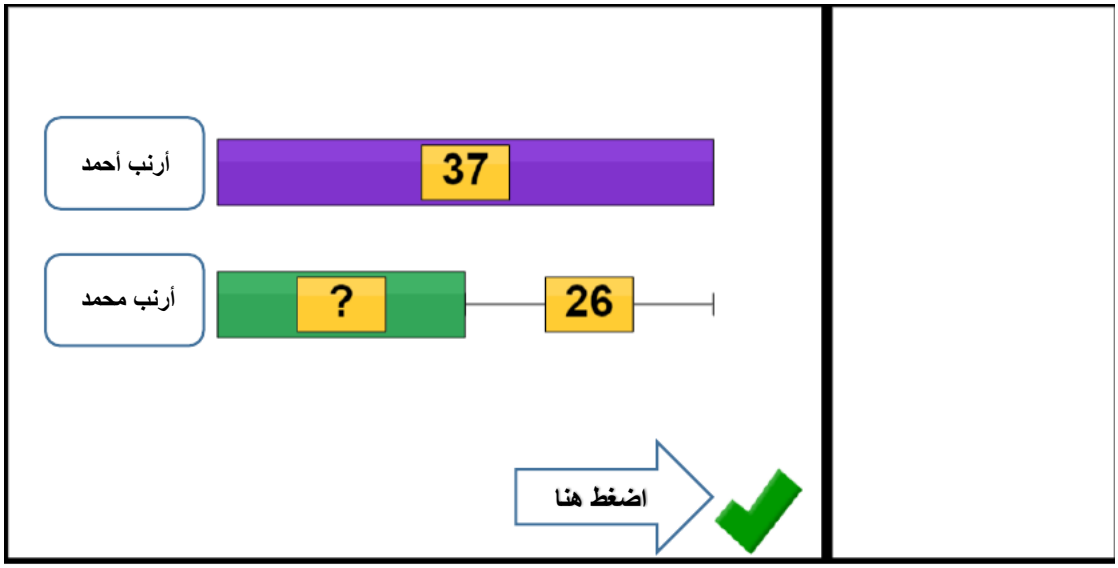

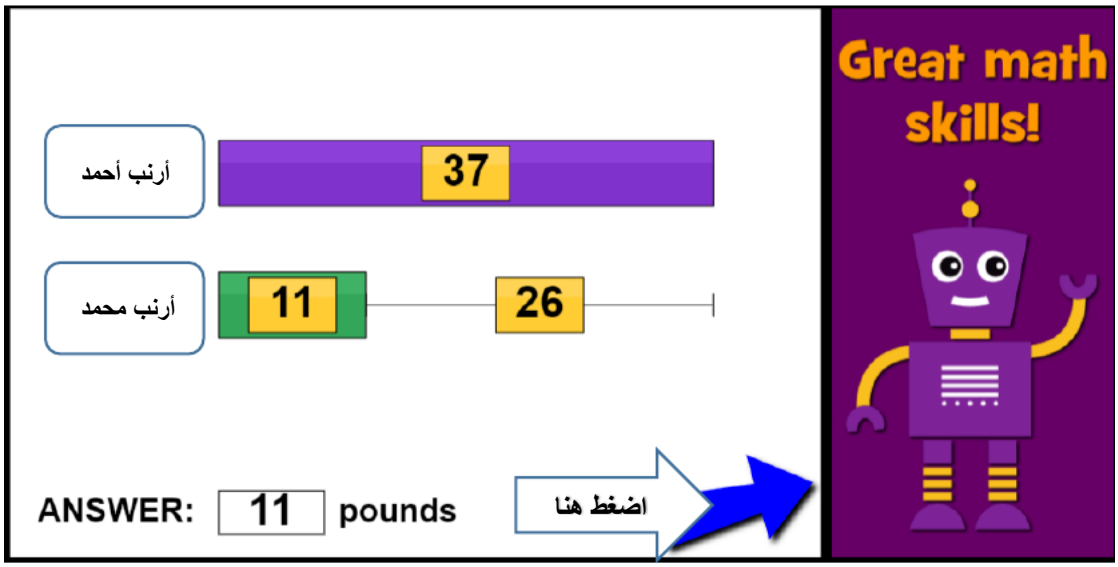

أرنب أحمد = أرنب محمد + 26

إذاً أرنب محمد = 37 – 26 = 11

تمت الإجابة بشكل صحيح وبالضغط على السهم الأزرق ننتقل لمسائل جديدة